FICHE ALGORIGRAMME

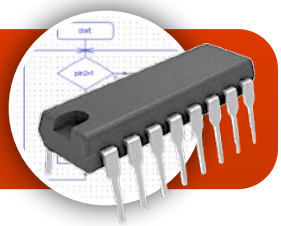

L'algorigramme permet de décrire le déroulement d'un cycle du système automatisé.

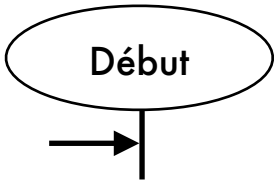

Correspond au DEBUT
(et FIN éventuellement)

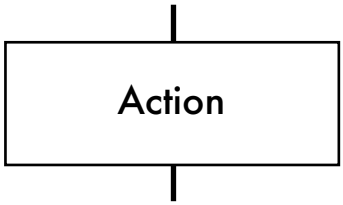

Correspond à une action à effectuer.
Verbe à l'infinitif

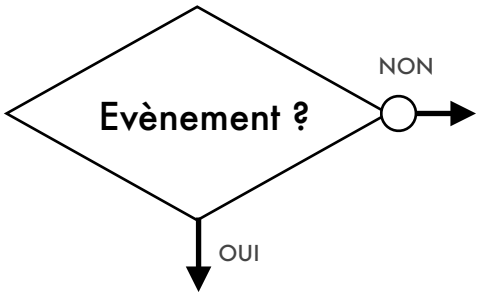

Correspond à une question à laquelle le système peut répondre uniquement par :
OUI ou **NON**

Exemple

Barrière automatisée

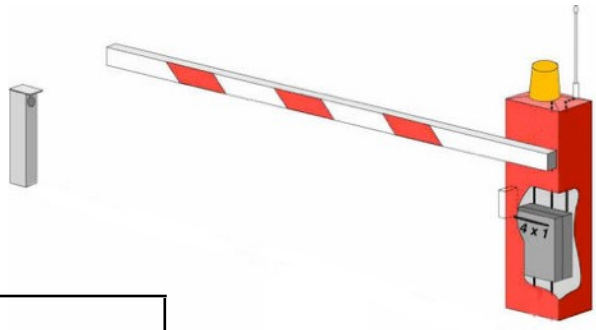

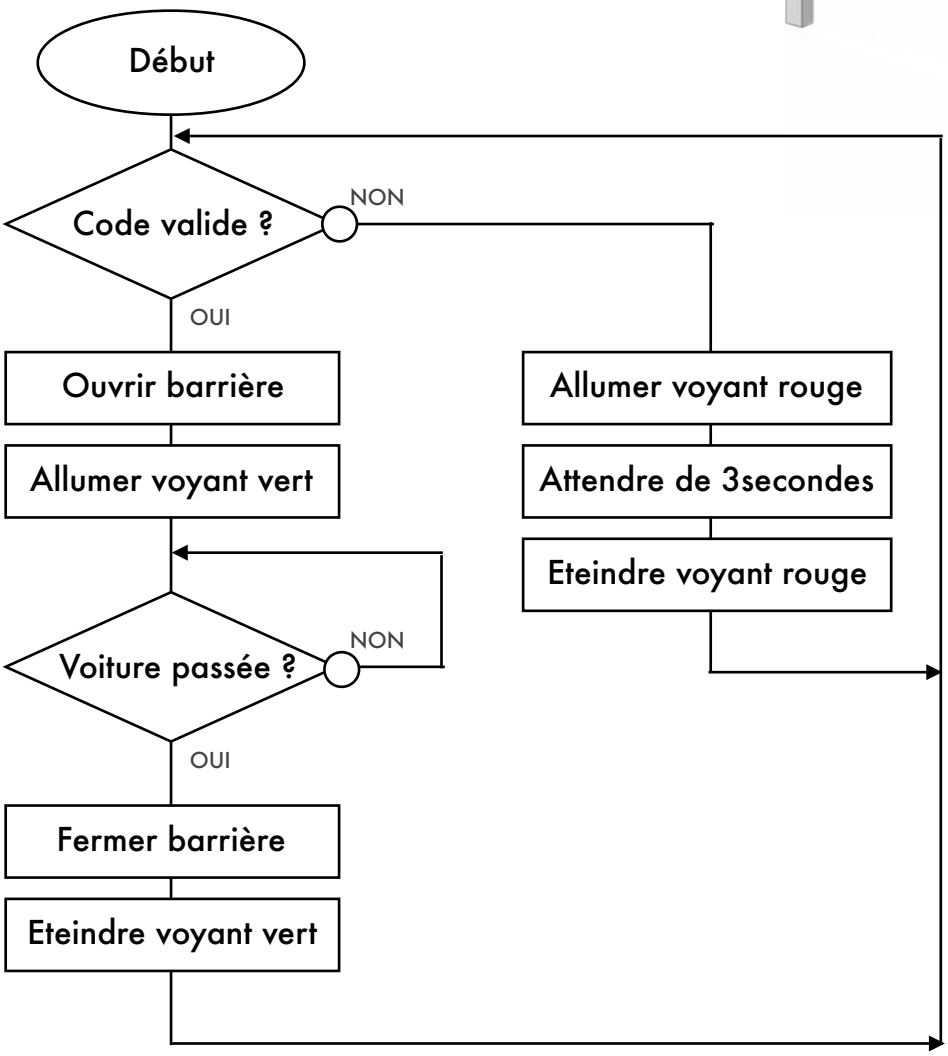

Une barrière de sécurité utilise un boîtier codé (digicode).
Lorsqu'une voiture arrive, le conducteur doit saisir le bon code.

Si le code est bon, le système ouvre la barrière et allume un voyant vert.

Si le code n'est pas bon, le système allume un voyant rouge pendant 3 secondes. Le conducteur doit ensuite ressaisir son code.

Lorsque le code est bon et après que la barrière se soit ouvert, un capteur indique au système si la voiture est passée.
Lorsque la voiture est passée, le système ferme la barrière et éteint le voyant vert.

Un autre conducteur peut alors utiliser la barrière automatisée.

M. Pujades - Fev. 2018

Attention

aux erreurs !

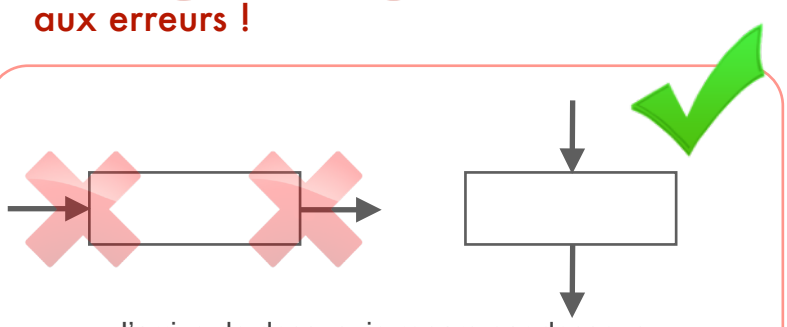

J'arrive de dessus, je repars par dessous.

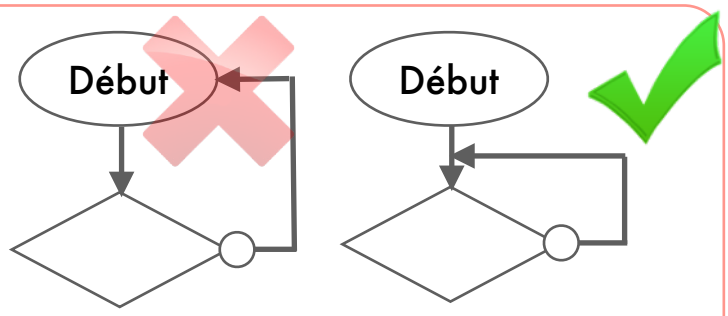

D'une flèche on va ou on retourne à autre une flèche

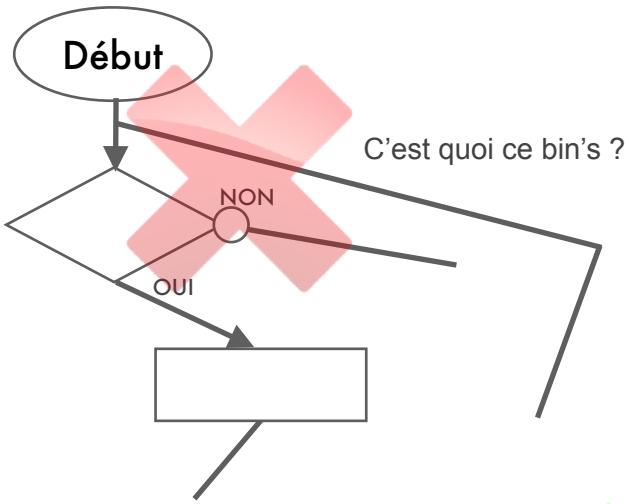

C'est quoi ce bin's ?

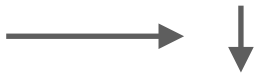

Utiliser uniquement des traits horizontaux ou verticaux !

A vérifier

à chaque fois !

Les flèches

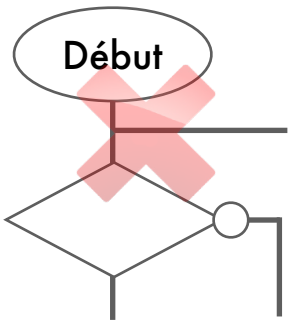

Ne pas oublier le sens des flèches. Sinon impossible de savoir dans quel sens on va ...

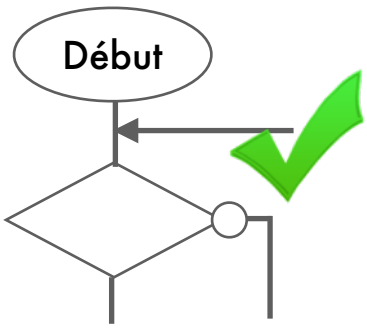

Les flèches jouent un rôle de «sens interdit».

Les Oui / Non

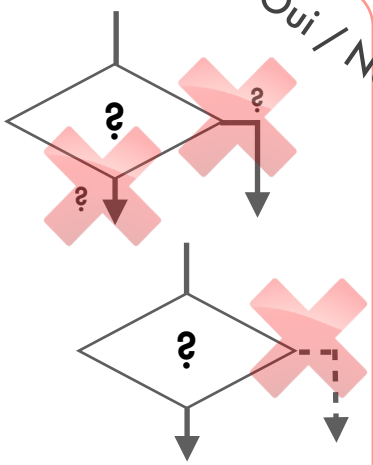

Ne pas oublier toutes les possibilités :

Si Oui alors ...

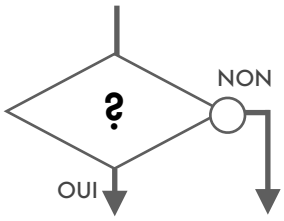

Sinon ...

Ultime vérif.

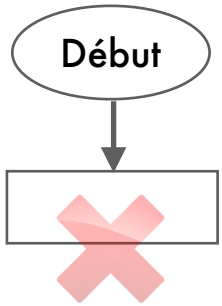

Impossible de ne pas finir !

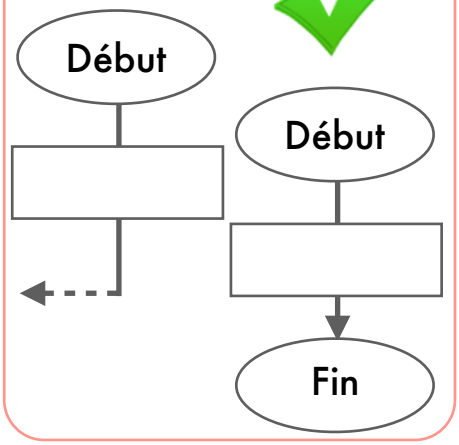

La programmation doit obligatoirement se terminer pas «Fin» ou revenir sur une boucle !

M. Pujades - Fev. 2018